# イラストたし算　2

▶各イラストの値段表を見て、各四角の中のイラストの合計金額を書きましょう。

| | | | | | | | |
|---|---|---|---|---|---|---|---|
| 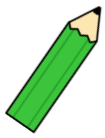 | 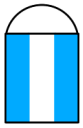 | 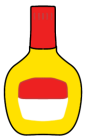 | 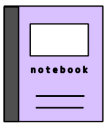 | 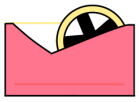 | 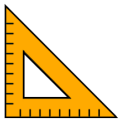 | 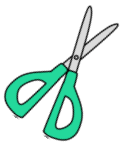 | 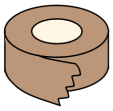 |
| 40円 | 70円 | 240円 | 110円 | 580円 | 180円 | 200円 | 160円 |

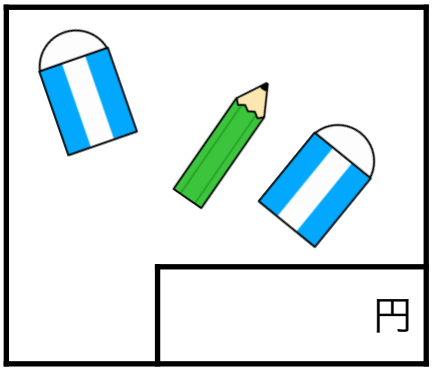
円

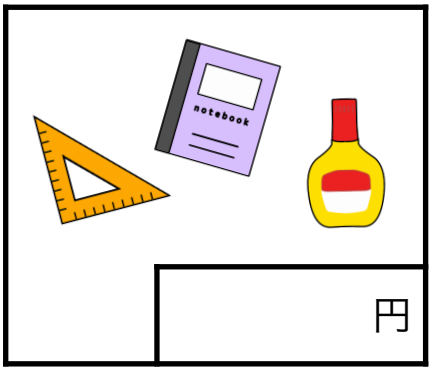
円

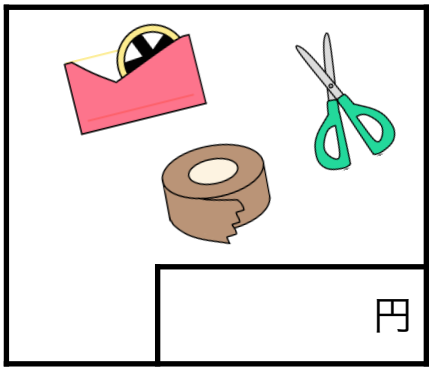
円

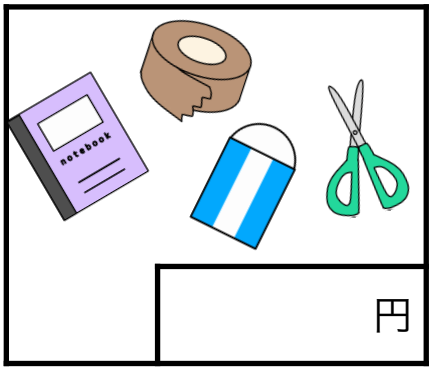
円

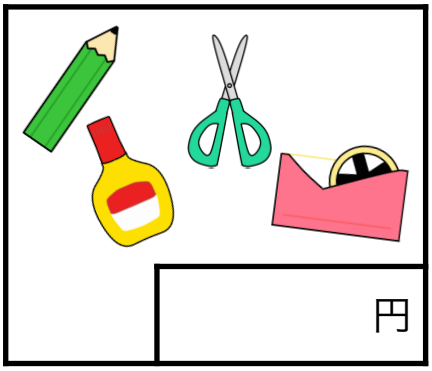
円

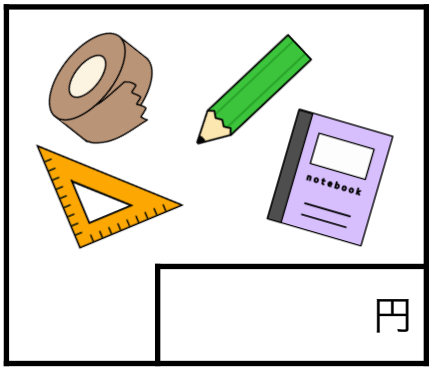
円

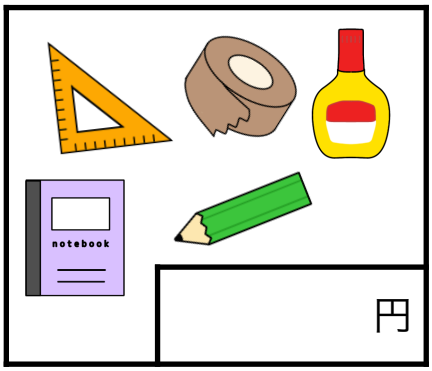
円

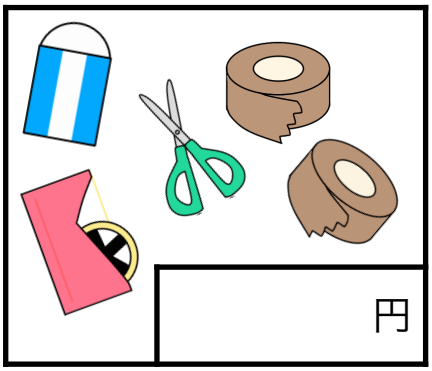
円

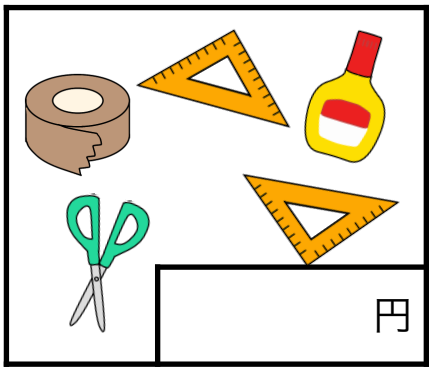
円

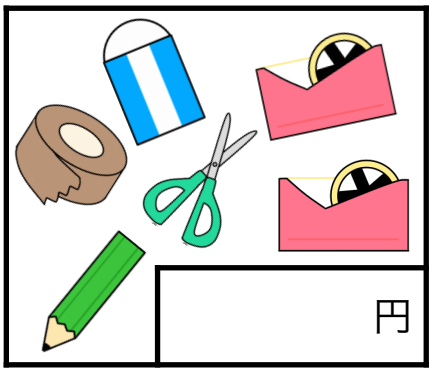
円

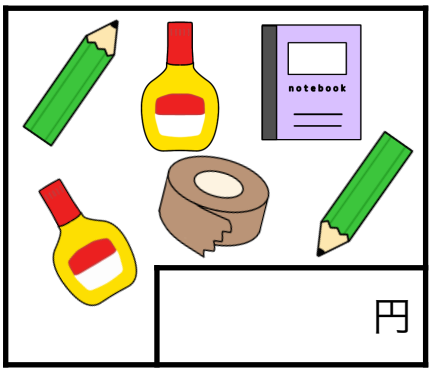
円

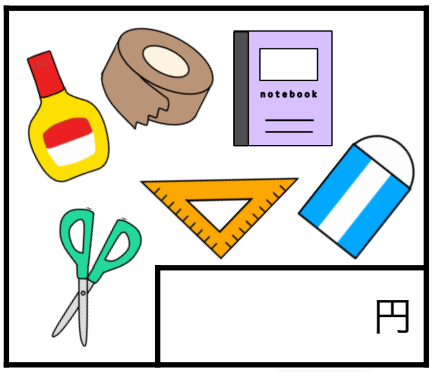
円

アクティビティ＆レクリエーションの情報サイト！ 無料脳トレプリント多数！
https://noikiiki.info