イラストたし算　5

▶各イラストの値段表を見て、各四角の中のイラストの合計金額を書きましょう。

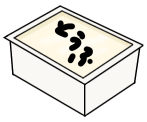	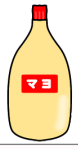	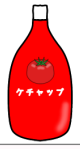	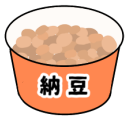	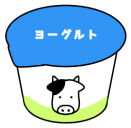	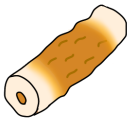	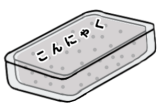	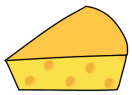
70円	180円	220円	80円	130円	110円	120円	160円

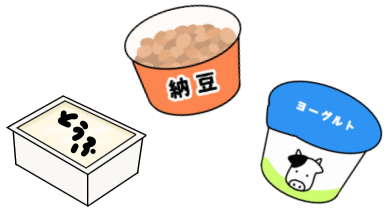
円

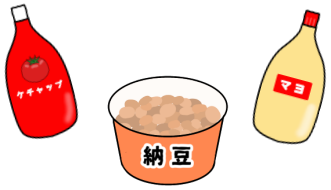
円

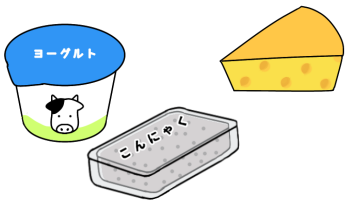
円

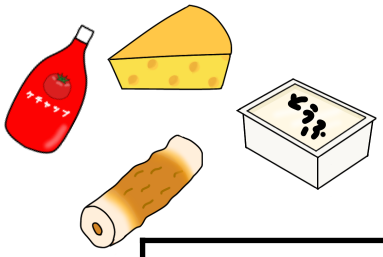
円

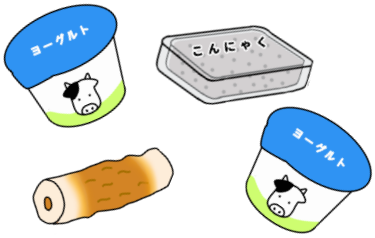
円

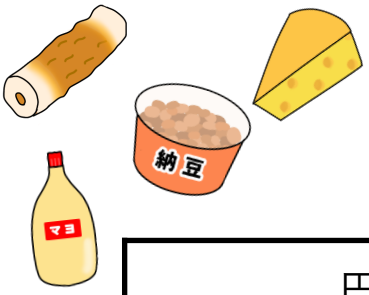
円

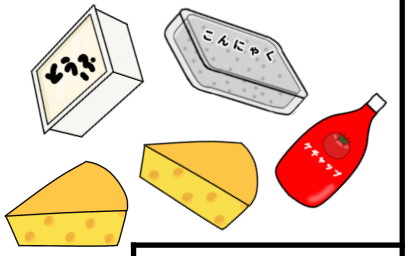
円

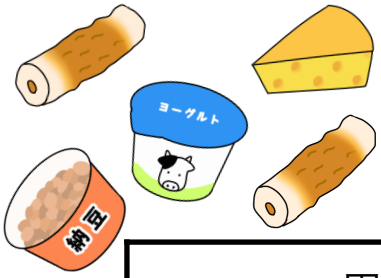
円

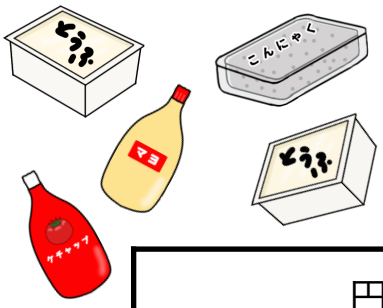
円

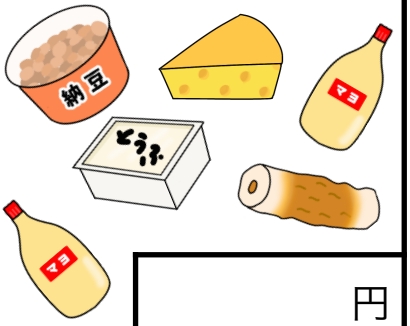
円

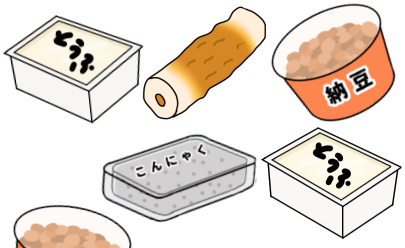
円

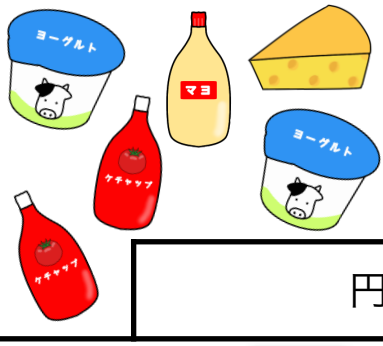
円

アクティビティ＆レクリエーションの情報サイト！ 無料脳トレプリント多数！
https://noikiiki.info